ДВА

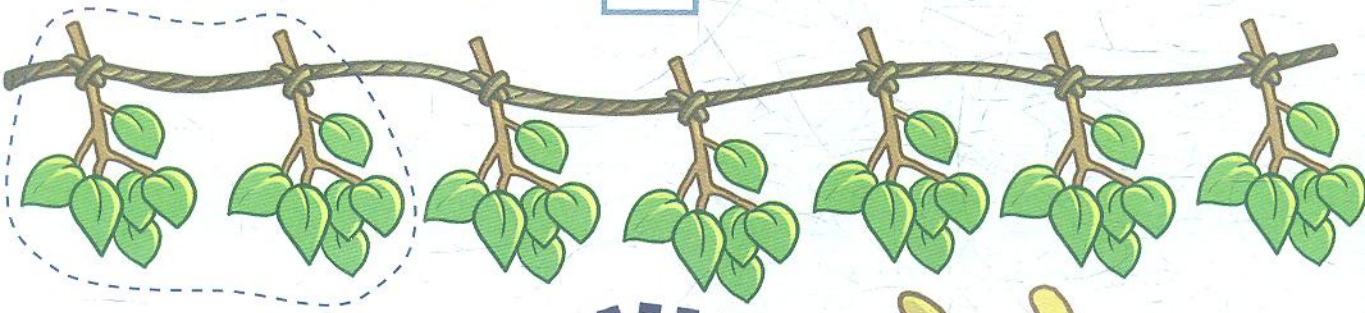

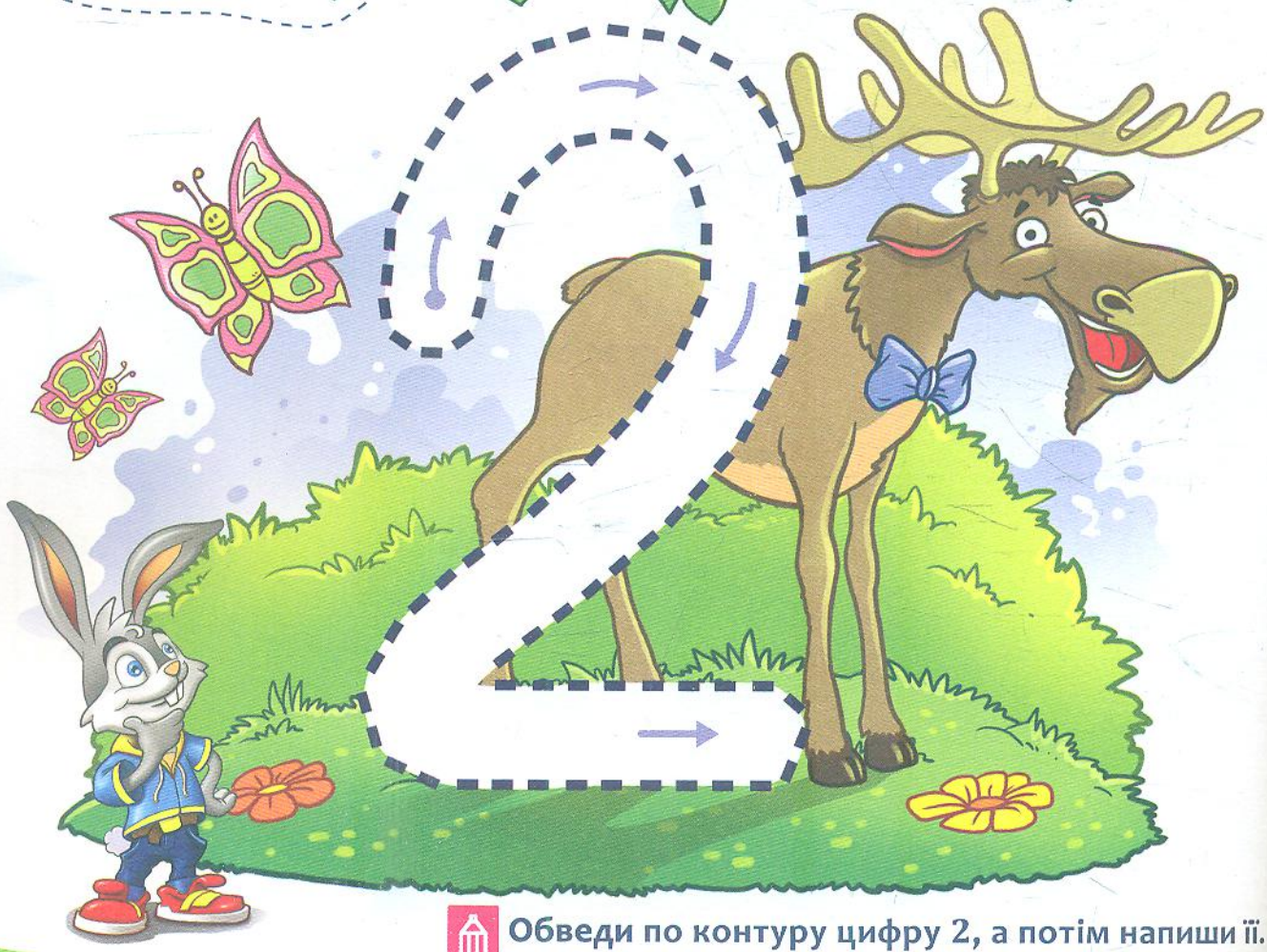

Обведи гілочки попарно. Скільки залишилося зайвих?

Запиши відповідь у квадратик. ☐

Обведи по контуру цифру 2, а потім напиши її.
Починай від точки і далі рухайся за стрілочками.

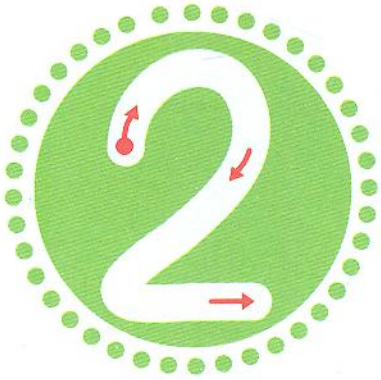

Знайди предмети, яких на малюнку два.

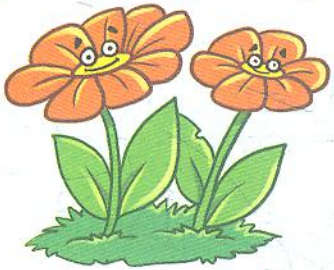

Порахуй, яку кількість кожного з предметів має лось.
Для відповіді використовуй наліпки.

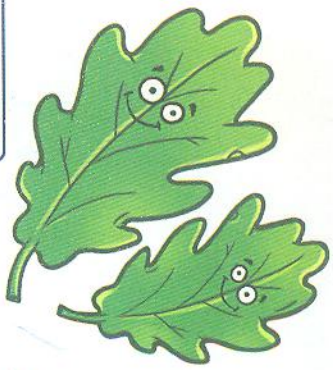

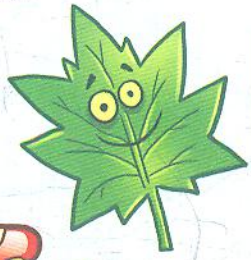

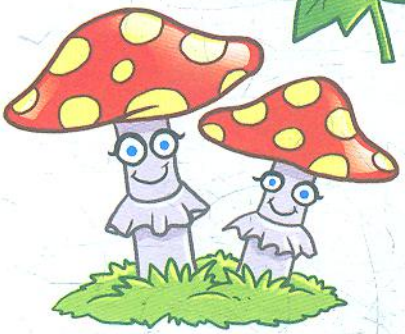

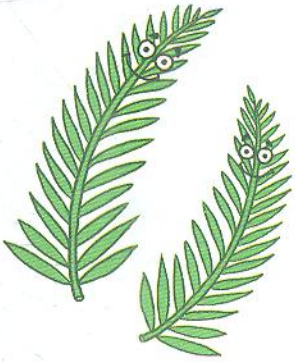

Потренуйся писати цифру 2 за зразком.

ЧОТИРИ

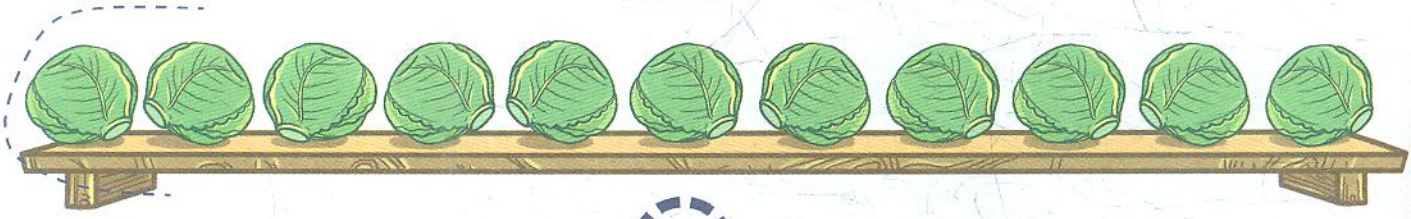

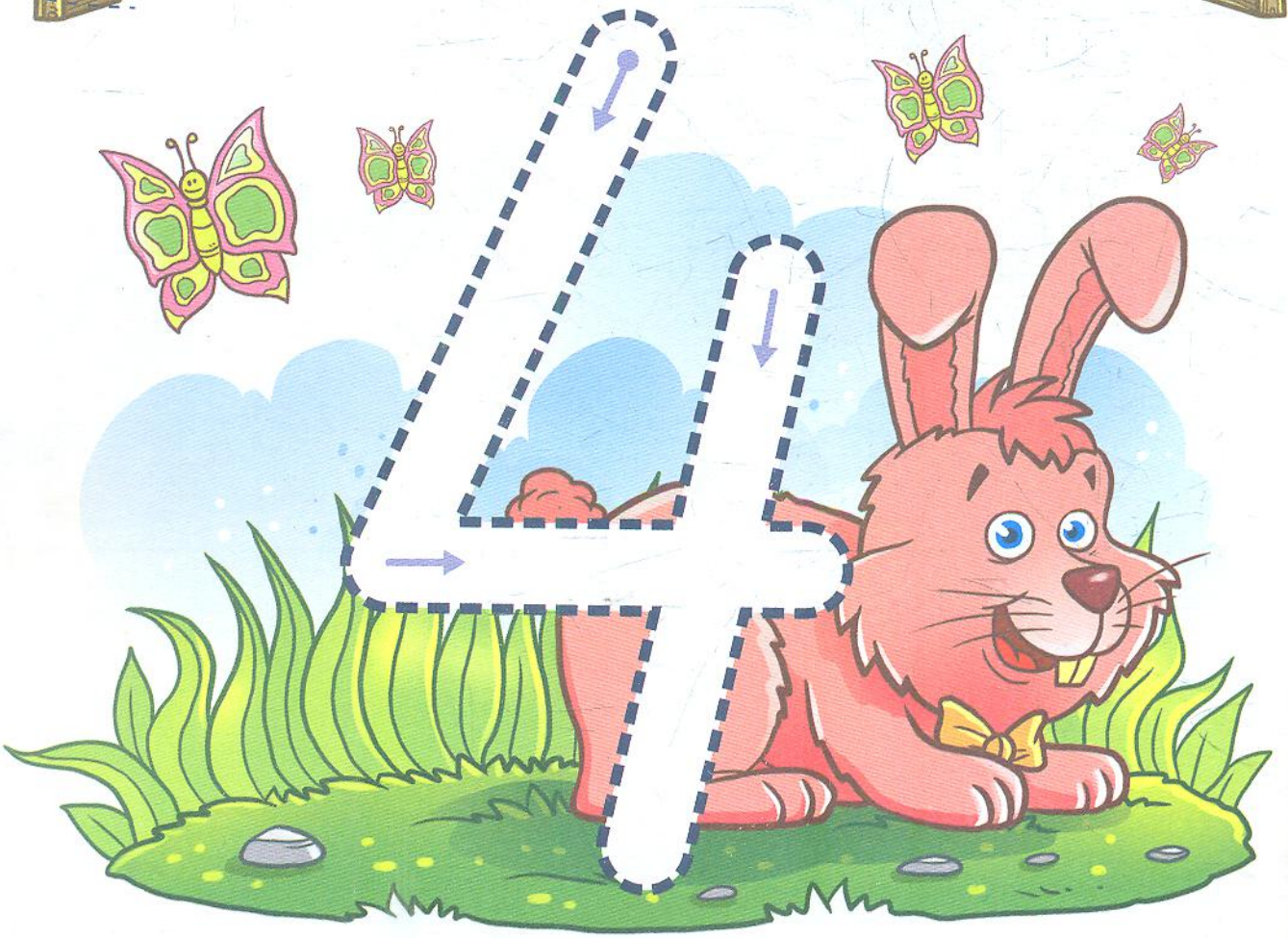

Обведи кочани капусти у групи по чотири. Скільки залишилося зайвих?

Запиши відповідь у квадратик. ☐

Обведи по контуру цифру 4, а потім напиши її.
Починай від точки і далі рухайся за стрілочками.
Знайди предмети, яких на малюнку чотири.